Name: _____

Wie spät ist es?

Arbeite so:

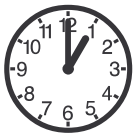	Es ist ein Uhr.	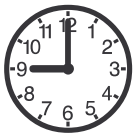	
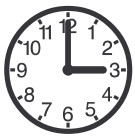		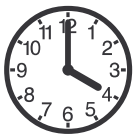	
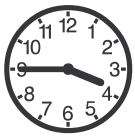	Es ist drei viertel vier.	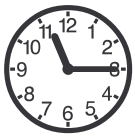	Es ist viertel zwölf.
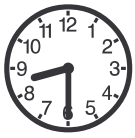	Es ist halb neun.	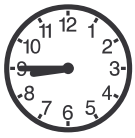	
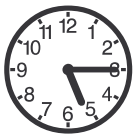		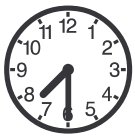	
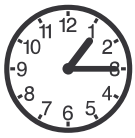		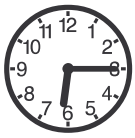	
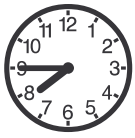		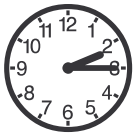	

© Babette Kohlross

Name: _____

Wie spät ist es?

Arbeite so:

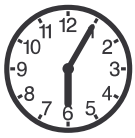	Es ist fünf Minuten <u>nach</u> sechs Uhr.	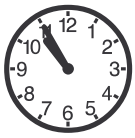	Es ist fünf Minuten <u>vor</u> elf Uhr.
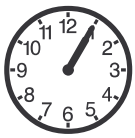		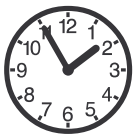	
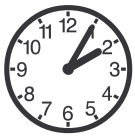		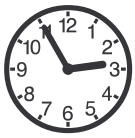	
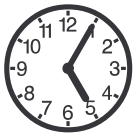		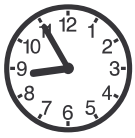	
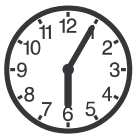		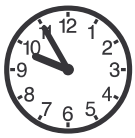	
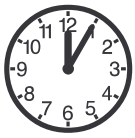		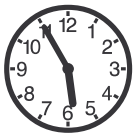	
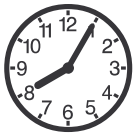		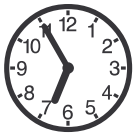	

© Babette Kohlross